සියලු ම හිමිකම් ඇවිරිණි.

රහස්‍ය ලේඛනයකි.

ශ්‍රී ලංකා විභාග දෙපාර්තමේන්තුව

අ.පො.ස. (සා.පෙළ) විභාගය - 2018

71 - ජපන්

ලකුණු දීමේ පටිපාටිය

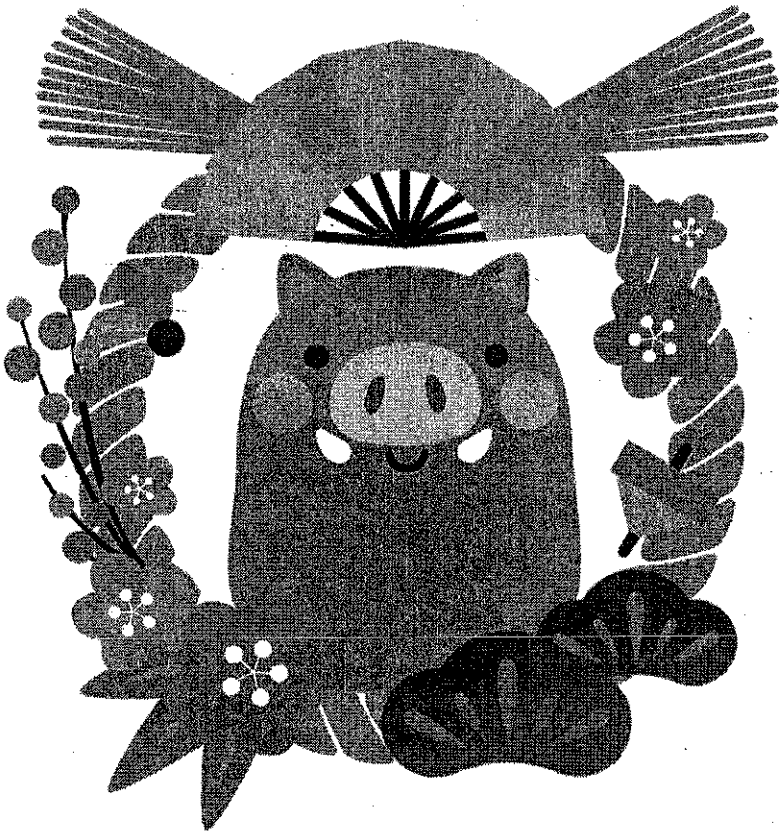

මෙය උත්තරපත්‍ර පරීක්ෂකවරුන්ගේ ප්‍රයෝජනය සඳහා සකස් කෙරිණි.
ප්‍රධාන පරීක්ෂක රැස්වීමේ දී ඉදිරිපත්වන අදහස් අනුව මෙහි වෙනස්කම් කරනු ලැබේ.

අවසන් සංශෝධන ඇතුළත් කළ යුතුව ඇත.

Download all Past Papers> https://bookbeekid.com/resource/past-papers/

Download all Past Papers> https://bookbeekid.com/resource/past-papers/

අ.පො.ස. (සා.පෙළ) විභාගය - 2018
උත්තරපත්‍ර ලකුණු කිරීමේ පොදු ශිල්පීය ක්‍රම

උත්තරපත්‍ර ලකුණු කිරීමේ හා ලකුණු ලැයිස්තුවල ලකුණු සටහන් කිරීමේ සම්මත ක්‍රමය අනුගමනය කිරීම අනිවාර්යයෙන් ම කළ යුතුවේ. ඒ සඳහා පහත පරිදි කටයුතු කරන්න.

1. උත්තරපත්‍ර ලකුණු කිරීමට රතුපාට බෝල් පොයින්ට් පෑනක් පාවිච්චි කරන්න.

2. සෑම උත්තරපත්‍රයකම මුල් පිටුවේ සහකාර පරීක්ෂක සංකේත අංකය සටහන් කරන්න.
   ඉලක්කම් ලිවීමේදී **පැහැදිලි ඉලක්කමෙන්** ලියන්න.

3. ඉලක්කම් ලිවීමේදී වැරදුණු අවස්ථාවක් වේ නම් එය පැහැදිලිව තනි ඉරකින් කපා හැර නැවත ලියා අත්සන යොදන්න.

4. එක් එක් ප්‍රශ්නයේ අනු කොටස්වල පිළිතුරු සඳහා හිමි ලකුණු ඒ ඒ කොටස අවසානයේ △ ක් තුළ ලියා දක්වන්න. අවසාන ලකුණු ප්‍රශ්න අංකයත් සමග □ ක් තුළ, භාග සංඛ්‍යාවක් ලෙස ඇතුළත් කරන්න. ලකුණු සටහන් කිරීම සඳහා පරීක්ෂකවරයාගේ ප්‍රයෝජනය සඳහා ඇති තීරුව භාවිත කරන්න.

උදාහරණ : ප්‍රශ්න අංක 03

(i) ..... √ $\frac{4}{5}$

(ii) ..... √ $\frac{3}{5}$

(iii) ..... √ $\frac{3}{5}$

03 (i) $\frac{4}{5}$ + (ii) $\frac{3}{5}$ + (iii) $\frac{3}{5}$ = $\frac{10}{15}$

බහුවරණ උත්තරපත්‍ර : (කවුළු පත්‍රය)

01. ලකුණු දීමේ පටිපාටිය අනුව නිවැරදි වරණ කවුළු පත්‍රයේ සටහන් කරන්න. එසේ ලකුණු කළ කවුළු බ්ලේඩ් තලයකින් කපා ඉවත් කරන්න. කවුළු පත්‍රය උත්තරපත්‍රය මත නිවැරදිව තබා ගත හැකි වන පරිදි විභාග අංක කොටුව හා නිවැරදි පිළිතුරු ගණන දැක්වෙන කොටුව ද කපා ඉවත් කරන්න. හරි පිළිතුරු හා වැරදි පිළිතුරු ලකුණු කළ හැකි වන පරිදි එක් එක් වරණ පේළිය අවසානයේ හිස් තීරයක් ද කපා ඉවත් කරන්න. **කපා ගත් කවුළු පත්‍රය ප්‍රධාන පරීක්ෂකවරයා ලවා අත්සන් යොදා අනුමත කර ගන්න.**

02. අනතුරුව උත්තරපත්‍ර හොඳින් පරීක්ෂා කර බලන්න. කිසියම් ප්‍රශ්නයකට එක් පිළිතුරකට වඩා ලකුණු කර ඇත්නම් හෝ එකම පිළිතුරක්වත් ලකුණු කර නැත්නම් හෝ වරණ කැපී යන පරිදි ඉරක් අඳින්න. ඇතැම් විට අයදුම්කරුවන් විසින් මුලින් ලකුණු කර ඇති පිළිතුරක් මකා වෙනත් පිළිතුරක් ලකුණු කර තිබෙන්නට පුළුවන. එසේ මකන ලද අවස්ථාවකදී පැහැදිලිව මකා නොමැති නම් මකන ලද වරණය මත ද ඉරක් අඳින්න.

Download all Past Papers > https://bookbeekid.com/resource/past-paper

03. කවුළු පත්‍රය උත්තරපත්‍රය මත නිවැරදිව තබන්න. නිවැරදි පිළිතුර ✓ ලකුණකින් ද, වැරදි පිළිතුර x ලකුණකින් ද ලකුණු කරන්න. නිවැරදි පිළිතුරු සංඛ්‍යාව ඒ ඒ වරණ තීරයට පහළින් ලියා දක්වන්න. අනතුරුව එම සංඛ්‍යා එකතු කර මුළු නිවැරදි පිළිතුරු සංඛ්‍යාව අදාළ කොටුව තුළ ලියන්න. ලකුණු පරිවර්තනය කළ යුතු අවස්ථාවලදී පරිවර්තිත ලකුණු අදාළ කොටුව තුළ ලියන්න.

ව්‍යුහගත රචනා හා රචනා උත්තරපත්‍ර :

1. අයදුම්කරුවන් විසින් උත්තරපත්‍රයේ හිස්ව තබා ඇති පිටු හරහා රේඛාවක් ඇඳ කපා හරින්න. **වැරදි හෝ නුසුදුසු පිළිතුරු යටින් ඉරි අඳින්න. ලකුණු දිය හැකි ස්ථානවල හරි ලකුණු යෙදීමෙන් එය පෙන්වන්න.**

2. ලකුණු සටහන් කිරීමේදී ඔවර්ලන්ඩ් කඩදාසියේ දකුණු පස තීරය යොදා ගත යුතු වේ.

3. සෑම ප්‍රශ්නයකටම දෙන මුළු ලකුණු උත්තරපත්‍රයේ මුල් පිටුවේ ඇති අදාළ කොටුව තුළ ප්‍රශ්න අංකය ඉදිරියෙන් **අංක දෙකකින් ලියා දක්වන්න.** ප්‍රශ්න පත්‍රයේ දී ඇති උපදෙස් අනුව ප්‍රශ්න තෝරා ගැනීම කළ යුතුවේ. සියලු ම උත්තර ලකුණු කර ලකුණු මුල් පිටුවේ සටහන් කරන්න. ප්‍රශ්න පත්‍රයේ දී ඇති උපදෙස්වලට පටහැනිව වැඩි ප්‍රශ්න ගණනකට පිළිතුරු ලියා ඇත්නම් අඩු ලකුණු සහිත පිළිතුරු කපා ඉවත් කරන්න.

4. පරීක්ෂාකාරීව මුළු ලකුණු ගණන එකතු කොට මුල් පිටුවේ නියමිත ස්ථානයේ ලියන්න. උත්තරපත්‍රයේ සෑම උත්තරයකටම දී ඇති ලකුණු ගණන උත්තරපත්‍රයේ පිටු පෙරළමින් නැවත එකතු කරන්න. එම ලකුණ ඔබ විසින් මුල් පිටුවේ එකතුව ලෙස සටහන් කර ඇති මුළු ලකුණට සමාන දැයි නැවත පරීක්ෂා කර බලන්න.

ලකුණු ලැයිස්තු සකස් කිරීම :

මෙවර එක් පත්‍රයක් පමණක් ඇති විෂයන් හැර ඉතිරි සියලු ම විෂයන්හි අවසාන ලකුණු ඇගයීම් මණ්ඩලය තුළදී ගණනය කරනු නොලැබේ. එබැවින් එක් එක් පත්‍රයට අදාළ අවසාන ලකුණු වෙන වෙනම ලකුණු ලැයිස්තුවලට ඇතුළත් කළ යුතු ය. I පත්‍රයට අදාළ ලකුණු ලකුණු ලැයිස්තුවේ "I වන පත්‍රය" තීරුවේ **ඇතුළත් කර අකුරෙන් ද ලියන්න.** අදාළ විස්තර ලකුණු ඇතුළත් කර "II වන පත්‍රය" තීරුවේ II පත්‍රයේ අවසාන ලකුණු ඇතුළත් කරන්න. 43 චිත්‍ර විෂයයේ I, II හා III පත්‍රවලට අදාළ ලකුණු වෙන වෙනම ලකුණු ලැයිස්තුවල ඇතුළත් කර **අකුරෙන් ද ලිවිය යුතු වේ.**

21 - සිංහල භාෂාව හා සාහිත්‍යය, 22 - දෙමළ භාෂාව හා සාහිත්‍යය යන විෂයන්හි I පත්‍රයේ ලකුණු ඇතුළත් කර අකුරෙන් ලිවිය යුතු ය. II හා III පත්‍රවල විස්තර ලකුණු ඇතුළත් කර ඒ ඒ පත්‍රයේ මුළු ලකුණු අදාළ තීරුවේ ඇතුළත් කළ යුතු ය.

සැ.යු :- සෑම විටම එක් එක් පත්‍රයට අදාළ මුළු ලකුණු පූර්ණ සංඛ්‍යාවක් ලෙස I වන පත්‍රය II වන පත්‍රය හෝ III වන පත්‍රය තීරුවේ ඇතුළත් කළ යුතු ය. කිසිඳු අවස්ථාවක පත්‍රයේ අවසාන ලකුණු දශම සංඛ්‍යාවකින් නොතැබිය යුතු ය.

***

Download all Past Papers> https://bookbeekid.com/resource/past-pape

点数配分

必修問題:1、2

選択問題:3、4、5、6、7

- 問3～問7のうち3つ選択
- 合わせて5問に答えなければならない。

【1】	A → 14点		40点
	B → 06点		
【2】	A → 10点		
	B → 10点		
【3】	A → 12点		60点
	B → 08点		
【4】	A → 10点		
	B → 10点		
【5】	→ 20点		
【6】	→ 20点		
【7】	A → 10点		
	B → 10点		

合計 100点

Download all Past Papers - https://bookbeekid.com/resource/past-pape

1. (A) පහත දෙබස් සම්පූර්ණ කිරීම සඳහා වඩාත් ම සුදුසු පිළිතුර ①, ② හා ③ අතුරෙන් තෝරා යටින් ඉරක් අඳින්න.

பின்வரும் உரையாடல்களைப் பூரணப்படுத்துவதற்கு மிகப் பொருத்தமான விடையை ①, ②, ③ ஆகியவற்றிலிருந்து தெரிவுசெய்து அதன்கீழ் கோடிடுக.

Underline the most appropriate answer from ①, ② and ③ to fill in the blanks of the following dialogues.

したの かいわに あっている こたえ・しつもんを ①、②、③から えらびなさい。

(i) A：電話ばんごうは なんばんですか。
B：＿＿＿＿＿＿。

① 12 じ 45 ふんです ② 054-631-9930 です ③ 45200 ルピーです

(ii) A：＿＿＿＿＿＿。
B：じゅうにじ にじゅっぷんです。

① バリは いま なんじですか
② シンハラごは なんじから なんじまで ですか
③ あさ なんじに おきますか

(iii) A：ちゃわんむしが 食べてみたいです。
B：＿＿＿＿＿＿。

① ちゃわんむしを 食べませんか
② こんど いっしょに 食べましょう
③ ちゃわんむしを 食べたことが あります

(iv) A：＿＿＿＿＿＿。
B：ありがとうございます。

① たんじょう日は いつですか
② たんじょう日です。どうぞ
③ おたんじょう日、おめでとうございます

(v) A：やすみに なにを しましたか。
B：＿＿＿＿＿＿。

① アニメを 見ました ② アニメを しました ③ アニメを 読みます

(vi) A：だれと お寺へ いきますか。
B：＿＿＿＿＿＿。

① そふと いきます ② ふたりで いきます ③ 友だちと きます

(vii) A：＿＿＿＿＿＿。
B：はい、あります。

① へやに なにが ありますか
② かばんの 中に なにが ありますか
③ 日本のお寺を 見たことが ありますか

තෙවැනි පිටුව බලන්න/ மூன்றாம் பக்கத்தைப் பார்க்க/See page three

Download all Past Papers - https://bookbeekid.com/resource/past-pape

(viii) A：どこへ いきたいですか。
B：＿＿＿＿＿＿＿＿。

① ひとりで いきたいです
② でんしゃで いきたいです
③ ひろしまへ いきたいです

(ix) A：いつも どこで あさごはんを 食べますか。
B：＿＿＿＿＿＿＿＿。

① はい、食べます
② いえで 食べます
③ キリパットを 食べます

(x) A：＿＿＿＿＿＿＿＿。
B：えいがかんへ いきます。

① あした なにを しますか
② あした だれと いきますか
③ あした どうやって いきますか

(xi) A：ゆかさん、テニスが じょうずですね。
B：＿＿＿＿＿＿＿＿。

① はい、そうです
② いいえ、まだまだです
③ はい、まあまあです

(xii) A：＿＿＿＿＿＿＿＿。
B：本が あります。

① かばんの 中に ありますか
② かばんの 中に なにが ありますか
③ かばんの 中に 本が ありません

(xiii) A：しょうらい なにに なりたいですか。
B：＿＿＿＿＿＿＿＿。

① 先生に なりたいです
② 日本語が じょうずです
③ 日本へ いきたいです

(xiv) A：＿＿＿＿＿＿＿＿。
B：５じかんめです。

① おんがくは なんじからですか
② おんがくは なんじかんめですか
③ おんがくは なんようびですか

Download all Past Papers > https://bookbeekid.com/resource/past-pape

(B) පහත අසා ඇති ප්‍රශ්න සඳහා වඩාත් ම ගැළපෙන පිළිතුර තෝරා යටින් ඉරක් අඳින්න.
பின்வரும் வினாக்களுக்கு மிகப் பொருத்தமான விடையைத் தெரிவுசெய்து அதன்கீழ் கோடிடுக.
Underline the most appropriate answer for the question given below.

ただしい こたえを えらびなさい。

(i) ජපානයේ මෙතෙක් වාර්තා වී ඇති අඩුම උෂ්ණත්වය කොපමණ ද?
ஜப்பானில் இதுவரை பதிவாகியுள்ள குறைந்தபட்ச வெப்பநிலை யாது?
What is the lowest temperature reported in Japan so far?

① -11℃ ② -21℃ ③ -31℃ ④ -41℃

(ii) ජපන් ජාතිකයන් ලෝකයේ වඩාත් ම දීර්ඝායුෂ ඇත්තන් ලෙස සැලකේ. ජපන් ජාතිකයින්ගේ සාමාන්‍ය ආයු කාලය කොපමණ ද?
ஜப்பானியர்கள் உலகில் நீண்ட ஆயுள் கொண்டவர்களெனக் கருதப்படுகின்றார்கள், ஜப்பானியர்களின் சராசரி ஆயுற்காலம் எவ்வளவு?
Japanese people are considered to be the people having the longest life expectancy in the world. What is the average life expectancy of Japanese people?

① 93さい ② 83さい ③ 73さい ④ 103さい

(iii) බිත්තර ප්‍රධාන අමුද්‍රව්‍යයක් ලෙස භාවිත කරන ජපන් ආහාර වර්ගය කුමක් ද?
முட்டையை பிரதான மூலப்பொருளாக கொண்டு தயாரிக்கப்படும் ஜப்பானிய உணவு வகை யாது?
What is the Japanese food that uses eggs as its main ingredient?

① ちゃわんむし ② すきやき ③ うなどん ④ ざるそば

(iv) ජපානයේ පාසල්වල ක්‍රීඩාවක් ලෙස උගන්වන්නේ කුමක් ද?
ஜப்பானிய பாடசாலைகளில் எது ஒரு விளையாட்டாக கற்பிக்கப்படுகின்றது?
What is taught at Japanese schools as a sport ?

① ネットボール ② からて ③ クリケット ④ すいえい

(v) පහත සඳහන් නිෂ්පාදන අතර ජපන් නිෂ්පාදනයක් **නොවන්නේ** කුමක් ද?
கீழ் குறிப்பிடப்படும் தயாரிப்புகளுள் ஜப்பானிய உற்பத்தி **அல்லாதது** எது?
Among the following producs which is **not** a Japanese product?

① Hyundai ② Huawei ③ Canon ④ Asus

(vi) ජපන් ජාතිකයන් ප්‍රාථමික අධ්‍යාපනය ආරම්භ කරනුයේ වයස අවුරුදු හයේදී ය. ඔවුන් ද්විතීයික අධ්‍යාපනය ආරම්භ කරනුයේ වයස කීයේ දී ද?
ஜப்பானியர்கள் ஆரம்பக் கல்வியை ஆறு வயதிலேயே ஆரம்பிக்கின்றனர். அவர்கள் இடைநிலைக் கல்வியை எத்தனை வயதில் ஆரம்பிக்கின்றனர்?
Japanese people start their primary education at the age of 6. When do they start their secondary education?

① 6さい ② 12さい ③ 15さい ④ 18さい

2. (A) පහත සඳහන් වාක්‍යවල හිස්තැන් පිරවීම සඳහා වඩාත්ම සුදුසු පිළිතුර ①, ② හා ③ අතුරෙන් තෝරා යටින් ඉරක් අඳින්න.
பின்வரும வாக்கியங்களிலுள்ள இடைவெளிகளை நிரப்புவதற்கான மிகப் பொருத்தமான விடையை ①, ②, ③ ஆகியவற்றிலிருந்து தெரிவுசெய்து அதன்கீழ் கோடிடுக.
Underline the most appropriate answer from ①, ② and ③ to fill in the blanks of the following sentences.

したの ぶんの_____ に ただしい こたえを かきなさい。

(i) いつも 11じ_____ ねます。

① に ② で ③ が

(ii) かしゅの 中_____ だれが いちばん すきですか。

① に ② は ③ で

Download all Past Papers > https://bookbeekid.com/resource/past-pape

(iii) わたしは くつ_____ ほしいです。

① を ② が ③ に

(iv) A : 教室に ラックと CD プレーヤーが あります。
B : CD プレーヤー_____ ですか。いいですね。

① は ② や ③ も

(v) ぼく a) _____ うさぎ b) _____ すきです。

① a)が b)は ② a)は b)が ③ a)は b)を

(vi) しゅみは まんがを _____。

① 読みます
② 読むことです
③ 読んだことがあります

(vii) A : どんなひとが すきですか。
B : かわいいひとです。_____しんせつなひとです。

① そして ② それは ③ そうですか

(viii) ばんごはんを 食べます。_____ シャワーを あびます。

① いつから ② どれから ③ それから

(ix) きのう、しょうせつを _____。

① よみました ② みました ③ よみます

(x) 日本のアニメを 見た_____。

① ことがあります ② いきたいです ③ なりたいです

(B) පහත සඳහන් වාක්‍යවල යටින් ඉරි ඇඳි **කන්ජි** අක්ෂර **හිරගනාවලින්ද හිරගනා** අක්ෂර **කන්ජිවලින්ද** ලියන්න. පිළිතුරු සඳහා දී ඇති කොටු භාවිත කරන්න.
பின்வரும் வாக்கியங்களில் கீழ்க்கோடிடப்பட்ட **கன்ஜி** எழுத்துக்களை **ஹிரகண** எழுத்துக்களிலும் **ஹிரகண** எழுத்துக்களை **கன்ஜி** எழுத்துக்களிலும் எழுதுக. விடை எழுதுவதற்குத் தரப்பட்டுள்ள கட்டங்களைப் பயன்படுத்துக.
Write the **Kanji** characters for the underlined **Hiragana** words and the **Hiragana** for the underlined **Kanji** characters in the following sentences. Use the boxes provided below to write your answers.

_____のことばを かんじ・ひらがなで かきなさい。

(1) ①雪が ②すきです。

(2) ③買い物に ④いきます

(3) あしたは⑤金よう日です。

①	②	③	④	⑤

Download all Past Papers > https://bookbeekid.com/resource/past-pape

(C) පහත **කන්ජි** අක්ෂර **හිරගනාවලින්ද හිරගනා** අක්ෂර **කන්ජිවලින්ද** සපයා ඇති කොටු තුළ ලියන්න.
பின்வரும் **கன்ஜி** எழுத்துக்களை **ஹிரகண** எழுத்துக்களிலும் **ஹிரகண** எழுத்துக்களை **கன்ஜி** எழுத்துக்களிலும் தரப்பட்ட கட்டங்களில் எழுதுக.
Write the following **Kanji** characters in **Hiragana** and **Hiragana** words in **Kanji** characters in the boxes provided.

つぎのことばをかんじ・ひらがなでかきなさい。

⑥ やすみます ⑦ 天気 ⑧ あかるい ⑨ 人 ⑩ がっこう

⑥	⑦	⑧	⑨	⑩

3. (A) පහත දී ඇති පින්තූරවලට සුදුසු **කතකන** වචන යොදා පහත දැක්වෙන වාක්‍යවල හිස්තැන් සම්පූර්ණ කරන්න.
பின்வரும் வாக்கியங்களிலுள்ள இடைவெளிகளை நிரப்புவதற்குப் பொருத்தமான **கற்றகன** சொற்களை தரப்பட்டுள்ள படங்களின் துணையுடன் எழுதுக.
Write the appropriate **Katakana** words according to the pictures provided to fill in the blanks of the following sentences.

えを みて いちばん ただしい カタカナの ことばを かきなさい。

(i)

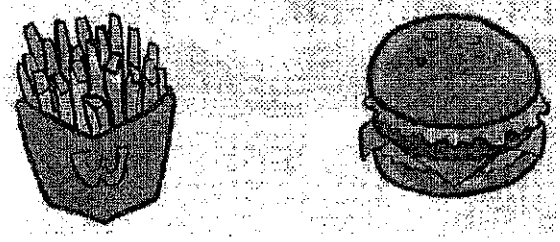

_____と_____を 食べます。

(ii)

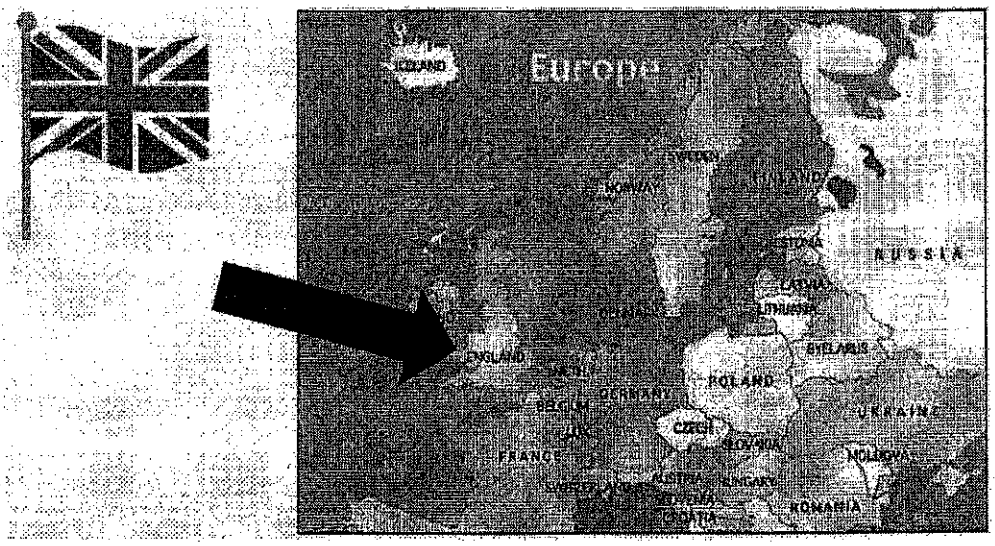

_____へ いきます。

Download all Past Papers> https://bookbeekid.com/resource/past-pape

(iii)

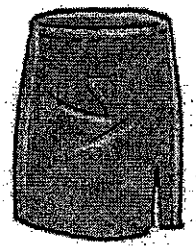

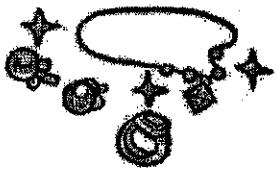

_____ と _____ が ほしいです。

(iv)

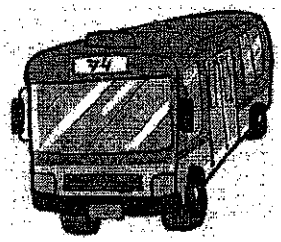

_____ で いちばへ いきます。

(v)

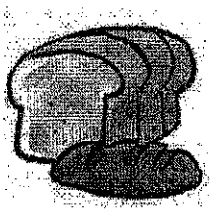

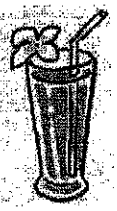

あさは、いつも _____ と _____ です。

(vi)

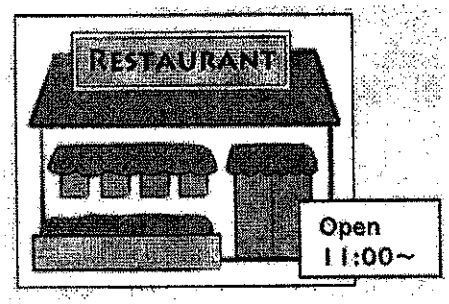

_____ は 11じ からです。

(vii)

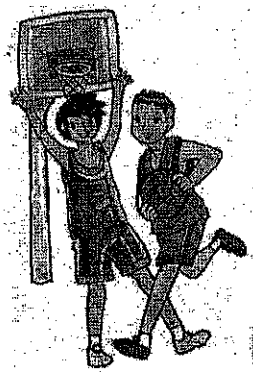

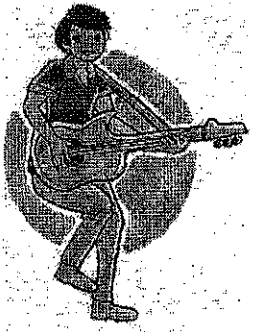

カスンさんは _____ と _____ が じょうず です。

Download All Past Papers > https://bookseekr.com/resource/past-papers

(viii)

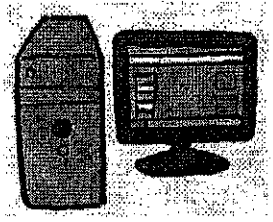

教室に _____ が あります。

(B) පහත සඳහන් වාක්‍යවල හිස්තැන් සම්පූර්ණ කිරීම සඳහා වඩාත් ම සුදුසු වචනය ①, ②, ③ හා ④ අතුරෙන් තෝරා යටින් ඉරක් අඳින්න.

பின்வரும் வாக்கியங்களிலுள்ள வெற்றிடங்களை நிரப்புவதற்கு மிகப் பொருத்தமான சொற்களை ①, ②, ③, ④ ஆகியவற்றிலிருந்து தெரிவுசெய்து அவற்றின் கீழே கோடிடுக.

Underlined the most appropriate word from ①, ②, ③ and ④ to fill in the blanks of the following sentences.

_____に はいる もっとも てきとうな ことばを①、②、③、④のなかから えらびなさい。

(i) A：カラオケがすきですか。
B：いいえ、_____。

① だいすきです ② たくさんです
③ あまり… ④ ときどきです

(ii) わたしは_____に なりたいです。

① はいゆう ② きゅうどう ③ まんが ④ とんかつ

(iii) あには 18 さいです。_____3 ねんせいです。

① しょうがく ② ちゅうがく ③ こうこう ④ せんせい

(iv) _____を みてもいいですか。

① シャワー ② アルバム ③ シーディー ④ カラオケ

(v) _____めがねですね。

① あかるい ② かっこいい ③ かっぱつな ④ しんせつな

(vi) A：_____は どこですか。
B：だいにこうしゃの いっかいです。

① くつうりば ② いちば ③ しょくどう ④ さっぽろ

(vii) _____を のみます。

① ラーメン ② おかゆ ③ シーフード ④ ぎゅうにゅう

(viii) ゆうえんちで おばけやしきに _____。

① のりました ② ありました ③ なりました ④ 入りました

[තවදුරටත් පිටුව තිබේනම්/மேலும் பக்கம் இருப்பின்/ 9 පිටුවට/ பக்கத்திற்கு/See page nine

Download all Past Papers>> https://hookbookid.com/resource/past-pap

4. (A) පහත දැක්වෙන කෙටි දෙබස් **සිංහල / දෙමළ / ඉංග්‍රීසි** භාෂාවට පරිවර්තනය කරන්න.
பின்வரும் குறுகிய உரையாடல்களை **சிங்களம் / தமிழ் / ஆங்கிலத்தில்** மொழிபெயர்க்க.
Translate the following short dialogues into **Sinhala / Tamil / English.**
つぎの かいわを シンハラご・えいご・タミルごに やくしなさい。

(i) A：すみません。いま なんじですか。

_____

B：よじはんです。

_____

(ii) A：かぞくは なんにんですか。

_____

B：よにんです。父と 母と あねが います。

_____

(iii) A：たくやさん、えが じょうずですね。

_____

B：いいえ、まだまだです。

_____

(iv) A：たんじょう日は いつですか。

_____

B：しちがつ ここのかです。

_____

(v) A：にちよう日に いっしょに ゆうえんちに いきませんか。

_____

B：いいですね。そうしましょう。

_____

Download all Past Papers> https://bookbeekid.com/resource/past-papers/

(B) පහත දැක්වෙන දෙබස් **සිංහල / දෙමළ / ඉංග්‍රීසි** භාෂාවට පරිවර්තනය කරන්න.
பின்வரும் உரையாடலை சிங்களம் / தமிழ் / ஆங்கிலத்தில் மொழிபெயர்க்க.
Translate the following dialogue into Sinhala/Tamil/English.
つぎの かいわを シンハラご・えいご・タミルごにやくしなさい。

イスル　：すみません。ズボンが　ありますか。

てんいん：はい、あります。

イスル　：かっこいいジーンズですね。いくらですか。

てんいん：せんごひゃくルピーです。

イスル　：えっ、せんごひゃくルピーですか。

やすいですね。これをください。

てんいん：ありがとうございます。

イスル　：すみません。とけいうりばは なんがいですか。

てんいん：とけいうりばは ろっかいです。

イスル　：そうですか。ありがとうございます。

Download all Past Papers> https://bookbeekid.com/resource/past-pap

5. පහත දෙබස්වල හිස්තැන් සම්පූර්ණ කරන්න. පිළිතුර සඳහා සපයා ඇති පින්තූර ආධාර කර ගන්න.
பின்வரும் உரையாடல்களிலுள்ள இடைவெளிகளை நிரப்புக. விடையளிப்பதற்காக தரப்பட்டுள்ள படங்களைப் பயன்படுத்துக.
Complete blanks of the following dialogues. Use the pictures provided to find the answers.

えを みて かいわを かんせいしなさい。

(i)

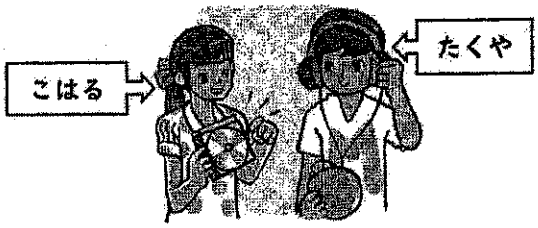

こはる：たくやさん。①＿＿＿＿＿＿＿＿＿＿＿＿＿＿＿＿。

たくや：はい、いいですよ。

こはる：②＿＿＿＿＿＿＿＿＿＿＿＿＿＿＿＿。

(ii)

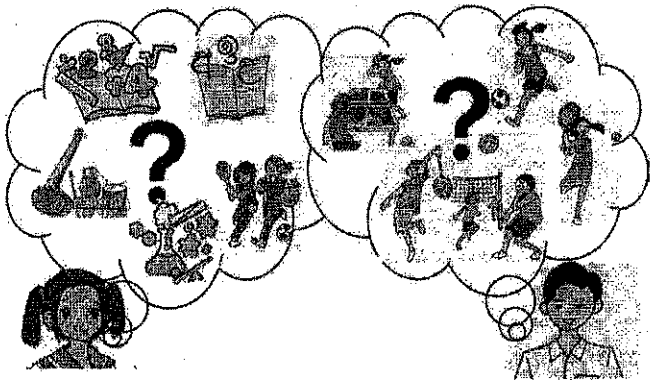

こはる：カスンさん、③＿＿＿＿＿＿＿＿＿＿＿＿＿＿＿＿。

カスン：りかが すきです。こはるちゃんは？

こはる：たいいくが すきです。

カスン：④＿＿＿＿＿＿＿＿＿＿＿＿＿＿＿＿。

こはる：サッカーが いちばんすきです。

Download all Past Papers> https://bookbeekid.com/resource/past-papers/

(iii)

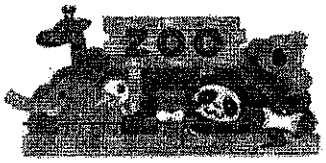

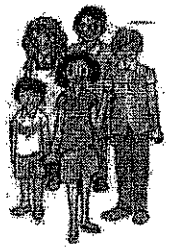

ニシャー：こはるちゃん、やすみに どこへ いきますか。

こはる　：⑤＿＿＿＿＿＿＿＿＿＿＿＿＿＿＿＿。

ニシャー：いいですね。だれと いきますか。

こはる　：⑥＿＿＿＿＿＿＿＿＿＿＿＿＿＿＿＿。

ニシャー：そうですか。

⑦

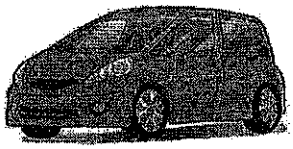

＿＿＿＿＿＿＿＿＿＿＿＿＿＿＿＿。

こはる　：車で いきます。

(iv)

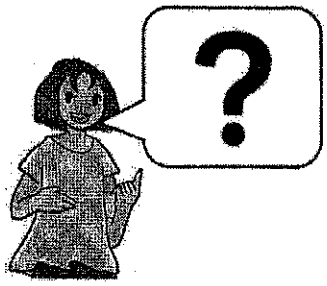

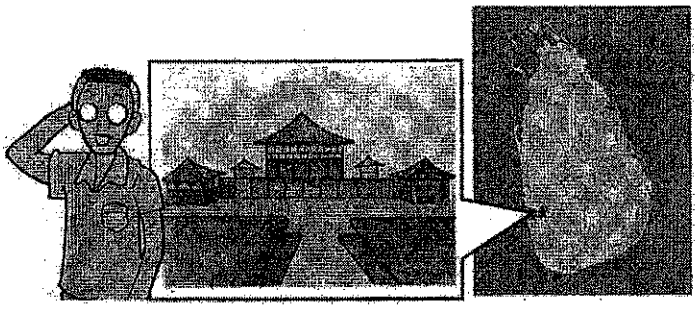

ゆか　：はじめまして、ゆかです。⑧＿＿＿＿＿＿＿＿＿＿＿＿。

おなまえは？

イスル：はじめまして、イスルです。

ゆか　：⑨＿＿＿＿＿＿＿＿＿＿＿＿＿＿＿＿。

イスル：ぼくは ちゅうがく３ねんせいです。

ゆか　：どこに すんでいますか。

イスル：⑩＿＿＿＿＿＿＿＿＿＿＿＿＿＿＿＿。

6. පහත ප්‍රශ්න සඳහා පිළිතුර **ජපන්** භාෂාවෙන් සපයන්න. පිළිතුර සඳහා සපයා ඇති පින්තූර ආධාර කරගන්න.
பின்வரும் வினாக்களுக்கான விடைகளை **ஜப்பானிய** மொழியில் எழுதுக. விடையளிப்பதற்காகத் தரப்பட்டுள்ள படங்களைப் பயன்படுத்துக.
Answer the following questions **in Japanese**. Use the given pictures to find answers.

えをみて、したの しつもんに にほんごで こたえなさい。

(i)

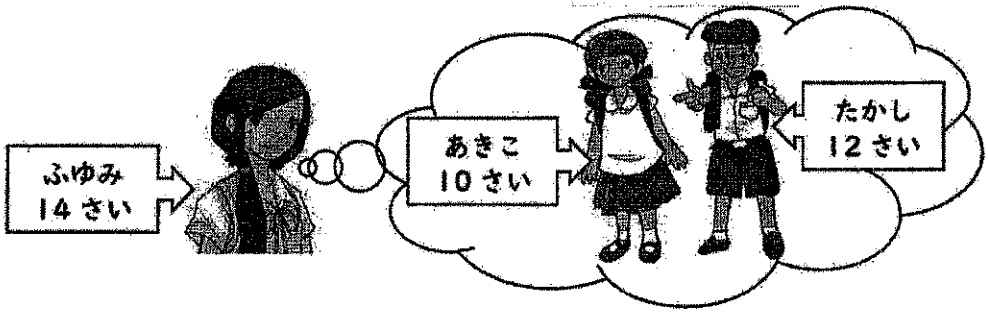

ふゆみさん、きょうだいが いますか。

はい、 _____。

(ii)

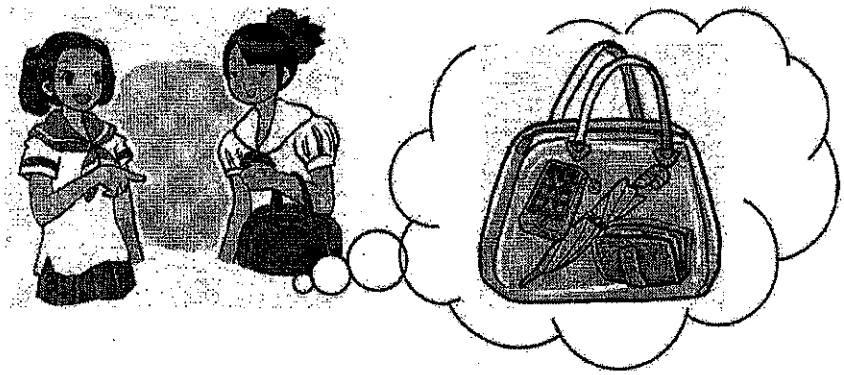

かばんの 中に なにが ありますか。

_____。

(iii)

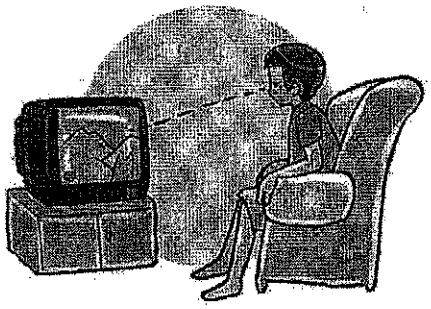

にちよう日に なにを しましたか。

_____。

Download all Past Papers > https://bookbookid.com/resource/past-pape

(iv)

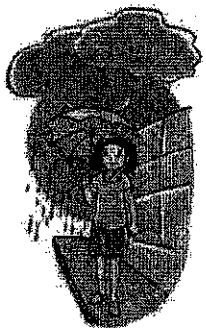

りょこうは どうでしたか。

_____。

(v)

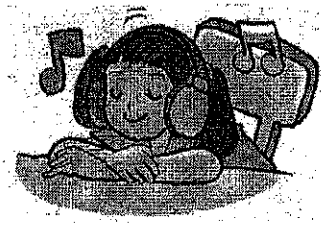

しゅみは なんですか。

_____。

(vi)

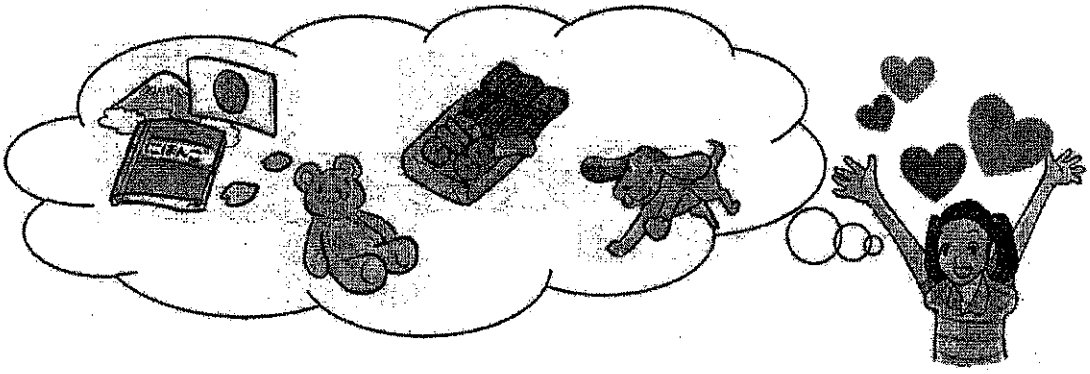

どんな食べものが すきですか。

_____。

(vii)

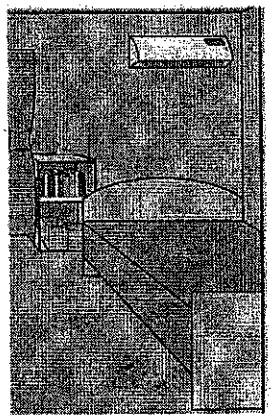

へやに なにが ありますか。

_____。

Download all Past Papers - https://bookbeekid.com/resource/past-pape

(viii)

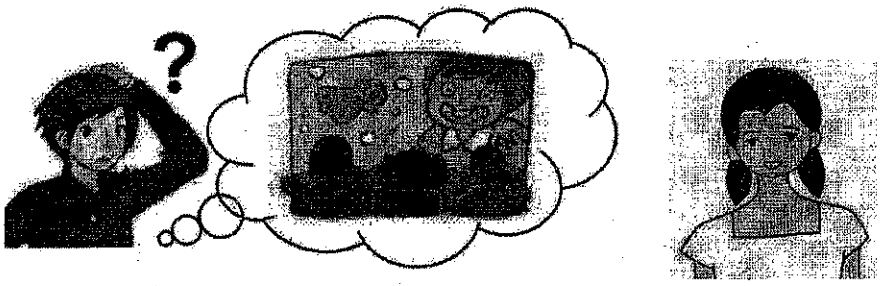

たくや　：ニシャーさん、日本の＿＿＿＿＿＿＿＿＿＿＿＿＿＿＿＿。

ニシャー：はい、あります。日本で見ました。

(ix)

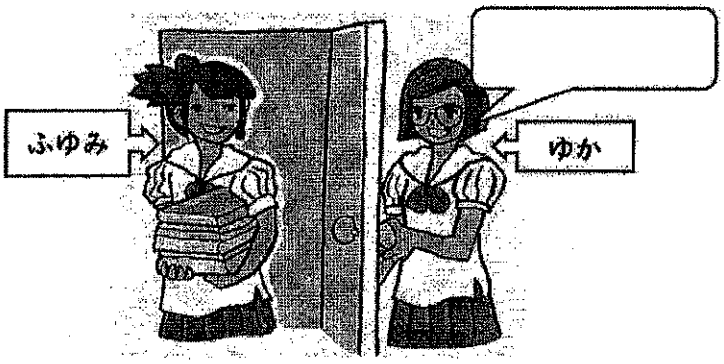

ふゆみ：ありがとうございます。

ゆか　：＿＿＿＿＿＿＿＿＿＿＿＿＿＿＿＿＿＿＿＿。

(x)

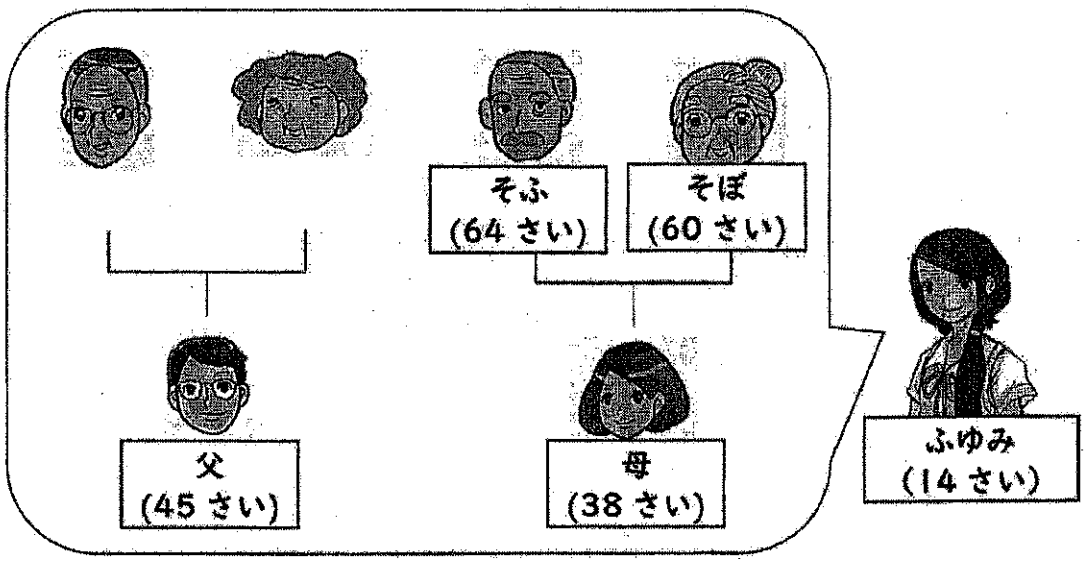

ふゆみさんの おばあさんは なんさいですか。

＿＿＿＿＿＿＿＿＿＿＿＿＿＿＿＿＿＿＿＿。

Download all Past Papers> https://bookbeekid.com/resource/past-papers/

7. (a) ජපානයේ සහ ශ්‍රී ලංකාවේ ද්විතීයික පාසැල් සිසුන්ගේ ජීවන රටාව පිළිබඳ පහත කරුණු සඳහා **සිංහල / දෙමළ / ඉංග්‍රීසි** භාෂාවෙන් විස්තර කරන්න.

(1) දිනකට ඉගෙන ගනු ලබන කාලය (2) අමතර පංති (3) වසරේ නිවාඩු කාලය

ஜப்பான் மற்றும் இலங்கை இடைநிலைப் பாடசாலை மாணவர்களின் வாழ்க்கை முறை தொடர்பாக கீழ்க் குறிப்பிடப்படும் விடயங்களுடன் ஒப்பிட்டு சிங்கள / தமிழ் / ஆங்கில மொழியில் விவரிக்க.

(1) நாளொன்றில் கற்கும் காலம்

(2) மேலதிக வகுப்பு

(3) ஆண்டின் விடுமுறைக் காலம்

Compare the following information the life style of secondary school students in Japan and Sri Lanka and explain in **Sinhala / Tamil / English.**

(1) Number of study periods per day (2) Extra classes (3) Vacation of the year

にほんの ちゅうがくせいと スリランカの ちゅうがくせいの せいかつを いかの てんについて くらべて せつめいしなさい。

(1) 一日にべんきょうするじかん (2) じゅく (3) いちねんのやすみ

.....

.....

.....

.....

.....

.....

.....

.....

.....

.....

.....

(b) පහත ප්‍රශ්න සඳහා **ජපන්** භාෂාවෙන් පිළිතුරු සපයන්න.
பின்வரும் வினாக்களுக்கு ஜப்பானிய மொழியில் விடை எழுதுக.
Write answers for the following questions **in Japanese.**

ただしい こたえを にほんごで かきなさい。

(i) ජපන් භාෂා ගුරුවරයා පාසලේදී ඉසුරු පෙරේරා නැමැති ශිෂ්‍යයා ආමන්ත්‍රණය කරන්නේ කෙසේ ද?
பாடசாலையில் ஜப்பான் மொழியைக் கற்பிக்கும் ஆசிரியர், இசுறு பெரேரா என்ற மாணவரை எவ்வாறு விளிப்பார்?
How does the Japanese language teacher address the student Isuru Perera at the school?

.....

.....

(ii) ජපානයේ වඩාත්ම උස කන්ද කුමක් ද?
ஜப்பானின் மிகவும் உயர்ந்த மலை எது?
What is the highest mountain in Japan?

.....

Download all Past Papers> https://bookbeekid.com/resource/past-pape

(iii) ජපානයේ අලුත් අවුරුද්ද සමරන්නේ කවදා ද? එය ජපන් භාෂාවෙන් හැඳින්වෙන්නේ කුමන නමකින් ද?
ஜப்பானில் புதுவருடப் பிறப்பு எப்போது கொண்டாடப்படுகிறது? அது ஜப்பானிய மொழியில் எப்படியாக அழைக்கப்படுகின்றது?
When is the new year celebrated in Japan? What is it called in Japanese?

.....

.....

(iv)

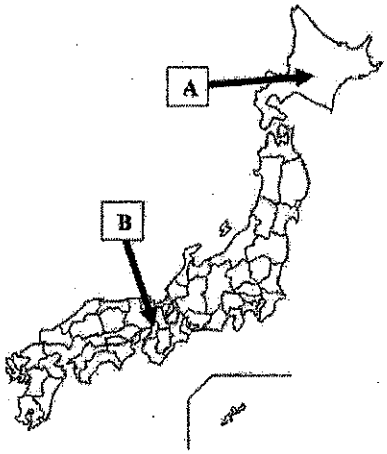

පහත සිතියමේ (A) සහ (B) ලෙස ලකුණු කර ඇති නගර මොනවා ද?
கீழ்வரும் வரைபடத்தில் (A), (B) என்ற எழுத்துக்களால் குறிப்பிடப்பட்டுள்ள நகரங்கள் யாவை?
What are the cities marked as (A) and (B) in the following map?

A : .....

B : .....

(v) කියෝතෝ නගරය ජපානයේ අගනුවර ලෙස කොපමණ කාලයක් පැවතියේ ද?
கியோட்டோ நகரம் எவ்வளவு காலம் ஜப்பானின் தலைநகரமாக இருந்தது?
How long did Kyoto last as the Capital of Japan?

.....

.....

(vi)

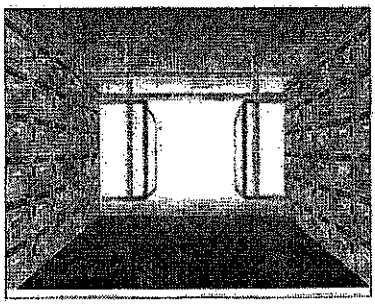

පහත රූපයෙන් දැක්වෙන්නේ ජපානයේ පාසල්වල ඔබට දක්නට ලැබෙන ස්ථානයකි. මෙම ස්ථානය භාවිත කරනුයේ කුමක් තැබීම සඳහා ද?
ஜப்பானிய பாடசாலைகளில் காணக்கிடைக்கின்ற இடமொன்று பின்வரும் படத்தில் காட்டப்பட்டுள்ளது. இந்த இடம் எதனை வைப்பதற்காக பயன்படுத்தப்படுகின்றது?
The following picture shows a place you can find in a Japanese school. What do you keep in this place?

.....

.....

Download all Past Papers> https://bookbeekid.com/resource/past-papers/

(vii) ජපානය එක් සේසත් කළ සමුරායිවරයා කවු ද?
ஜப்பானை ஐக்கியப்படுத்திய சாமுராய் யார்?
Name the Samurai who united Japan?

.....

.....

(viii)

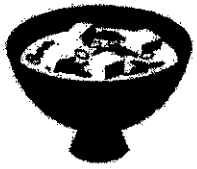

පින්තූරයේ දැක්වෙන සූප් පානය හඳුන්වන්නේ කුමන නමකින් ද?
படத்தில் காணப்படுகின்ற சூப் பானத்தின் பெயர் என்ன?
What is the name of the soup given in the picture?

.....

.....

(ix) වසන්ත කාලය ආරම්භයේ පිපෙන ජපානයේ සුප්‍රසිද්ධ මල් වර්ගය කුමක් ද?
வசந்தகால ஆரம்பத்தில் ஜப்பானில் பூக்கின்ற பிரசித்தமான பூவகை யாது?
What is the famous flower which blooms in the beginning of spring?

.....

.....

(x) ජපානයේ සාම්ප්‍රදායික ක්‍රීඩා දෙකක් නම් කරන්න.
ஜப்பானின் பாரம்பரிய விளையாட்டுக்கள் இரண்டினைப் பெயரிடுக.
Name two traditional sports in Japan.

.....

.....

* * *

Download all Past Papers> https://bookbeekid.com/resource/past-pap

1.

01×14＝14点

i.	② 054-631-9930です
ii.	① パリは いま なんじですか
iii.	② こんど いっしょに 食べましょう
iv.	③ おたんじょう日、おめでとうございます
v.	① アニメを 見ました
vi.	① そふと いきます
vii.	③ 日本のお寺を 見たことが ありますか
viii.	③ ひろしまへ いきたいです
ix.	② いえで 食べます
x.	① あした なにを しますか
xi.	② いいえ、まだまだです
xii.	② かばんの 中に なにが ありますか
xiii.	① 先生に なりたいです
xiv.	② おんがくは なんじかんめですか

Download all Past Papers> https://bookbeekid.com/resource/past-papers/

B

01×06＝06点

i.	④ -41℃
ii.	② 83さい
iii.	① ちゃわんむし
iv.	④ すいえい
v.	③ Canon **(Free marks)**
vi.	② 12さい

Download all Past Papers~ https://bookbeekid.com/resource/past-pape

2. A

01 × 10 = 10点

i.	① に
ii.	③ で
iii.	② が
iv.	③ も
v.	② a)は b)が
vi.	② 読むことです
vii.	① そして
viii.	③ それから
ix.	① よみました
x.	① ことがあります

Download all Past Papers> https://bookbeekid.com/resource/past-papers

B

０１×０５＝０５点

① ゆき	② 好	③ かいもの	④ 行	⑤ きん

C

０１×０５＝０５点

⑥ 休みます	⑦ てんき	⑧ 明るい	⑨ ひと	⑩ 学校

Download all Past Papers - https://bookbeekid.com/resource/past-pape

3. A

01×12＝12点

i. フライドポテト と ハンバーガー・**バーガー**

ii. イギリス

iii. スカート と アクセサリー

iv. バス

v. パン と ジュース

vi. レストラン

vii. バスケットボール と ギター

viii. パソコン・**コンピューター**

Download all Past Papers> https://bookbeekid.com/resource/past-papers/

B

０１×０８＝０８点

i.	③ あまり…
ii.	① はいゆう
iii.	③ こうこう
iv.	② アルバム
v.	② かっこいい
vi.	③ しょくどう
vii.	④ ぎゅうにゅう
viii.	④ 入りました

Download all Past Papers> https://bookbeekid.com/resource/past-pap

4. A

$02 \times 05 = 10$ ලකුණු

i. A: සමාවෙන්න. දැන් වෙලාව කීය ද ?

B: හතර හමාර යි.

ii. A: ඔබගේ පවුලේ කී දෙනෙක් ඉන්නවා ද ?

B: හතර දෙනයි. තාත්තා, අම්මා සහ අක්කා ඉන්නවා.

iii. A: තකුය චිත්‍ර අඳින්න දක්ෂයි නේද ?

B: නෑ තවම දක්ෂ නෑ. නෑ තවම නෑ.

iv. A: ඔබගේ උපන්දිනය කවදා ද?

B: ජූලි නම වෙනිදා.

v. A: ඉරිදට මමත් සමඟ සතුටු උයනට යමු ද ?

B: නියමයි නේ. අපි යමු.

Download all Past Papers> https://bookbeekid.com/resource/past-papers/

B

01 × 10 = 10点

イスル : සමාවෙන්න. දිග කලිසම් තියනව ද ?

てんいん: ඔව් තියනවා.

イスル : ආකර්ෂණීය ජීන්ස් (කලිසමක්) නේද ?

ගාණ කීය ද ?

てんいん: රුපියල් 1500 යි?

イスル : ආ ! රුපියල් 1500 යි ද ?

ලාබයි නේද ? මේක දෙන්න.

てんいん: ස්තූතියි.

イスル : සමාවෙන්න. ඔරලෝසු වෙළඳසැල කී වෙනි තට්ටුවේ ද ?

てんいん: ඔරලෝසු වෙළඳසැල හය වෙනි තට්ටුවේ වේ.

イスル : එහෙම ද ? ස්තූතියි.

Download all Past Papers> https://bookbeekid.com/resource/past-pap

5. 02×10＝20点

i. ① CDをきいてもいいですか。

② ありがとうございます。

ii. ③ どんなかもくが好きですか。

④ スポーツの中で何が一番好きですか。・どんなスポーツが一番好きですか。

iii. ⑤ どうぶつえんへいきます。

⑥ かぞくといきます。

⑦ どうやっていきますか。・何で行きますか。

iv. ⑧ どうぞよろしく。

⑨ イスルさん（くん）は（今）何年生ですか。

⑩ コロンボにすんでいます。コロンボです。

Download all Past Papers> https://bookbeekid.com/resource/past-papers/

6. 02×10＝20点

i. はい、いもうとと おとうとが います。・ふたりいます。

ii. かさと さいふと けいたいでんわが あります。

iii. テレビを 見ました。アニメを見ました。映画を見ました。

iv. そうですね。てんきが わるかったです。

v. おんがくを きくことです。

vi. チョコレートが 好きです。

vii. ベッドと ほんだなと エアコンが あります。
ベッドやほんだなやエアコンなどがあります。

viii. えいが・アニメを 見たことが ありますか。

ix. （いいえ、）どういたしまして。

x. 60さいです。

Download all Past Papers> https://bookbeekid.com/resource/past-pap

7. A

10点

① 一日にべんきょうするじかん

උදා:

ශ්‍රී ලාංකික ශිෂ්‍යයන් පාසලේ දී ඉගෙන ගන්නා කාලය පැය 06 ක් පමණ වන අතර ජපන් ජාතික සිසුන් පැය 06/07 ක් පමණ අධ්‍යාපනය ලබයි.

② じゅく

උදා:

ලාංකික සිසුන් හා ජපන් ජාතික සිසුන් අමතරවලට සහභාගි වෙයි. මින් ශ්‍රී ලාංකික සිසුන් වැඩි දෙනෙක් අමතර පංති මත යැපීම සිදු කරන මුත් ජපන් ජාතික සිසුන් අතර එවැනි තත්වයත් දක්නට නොලැබේ.

③ いちねんのやすみ

උදා:

ශ්‍රී ලාංකික හා ජපන් ජාතික සිසුන්ගේ නිවාඩු ලැබෙන මාසවල වෙනසක් දක්නට ලැබුනද පොදුවේ දෙපිරිසිටම නිවාඩු ලැබෙන දින ගණන සමානත්වයක් ගනී.

- සංසන්දනය කර තිබිය යුතුයි. (ලකුණු 2යි)
- අවම වශයෙන් කරුණු 5ක් තිබිය යුතුයි. (ලකුණු 8යි)

Download all Past Papers> https://bookbeekid.com/resource/past-papers/

B

01×10＝10点

i．ペレーラさん・ペレーラくん／イスルくん・イスルさん

ii．ふじさん

iii．いちがつ　ついたち・がんじつ・おしょうがつ

iv．　A　さっぽろ（ほっかいどう）

B　おおさか

v．１０００年　（２７５ページ）

vi．くつ

vii．とよとみ　ひでよし（２７６ページ）

viii．みそしる

ix．さくら

x．すもう／

Download all Past Papers - https://bookbeekid.com/resource/past-pap